LIBRIS We know books

CEASUL

Trecerea timpului este măsurată cu ajutorul **CEASULUI.**

Timpul se măsoară în ore, minute, secunde.

Acul scurt indică **ORA**.

Acul lung indică **MINUTELE.**

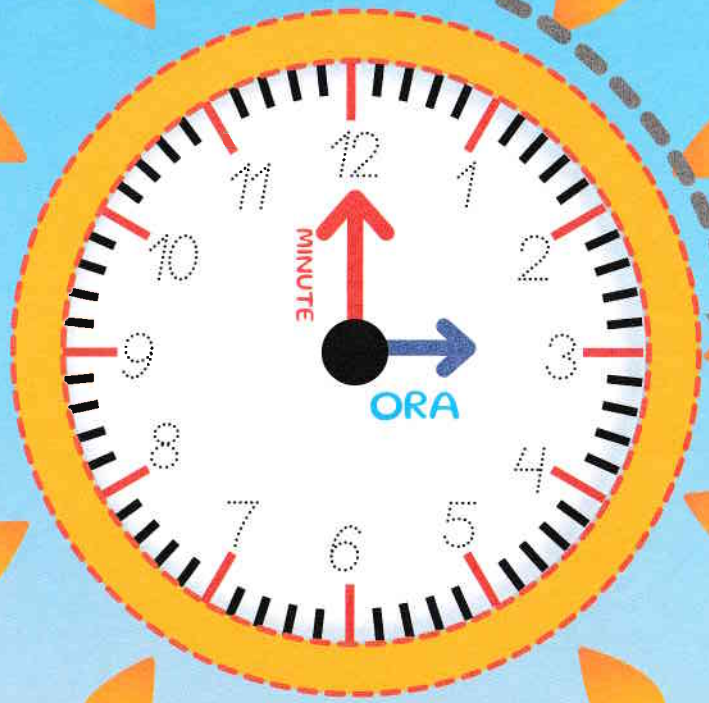

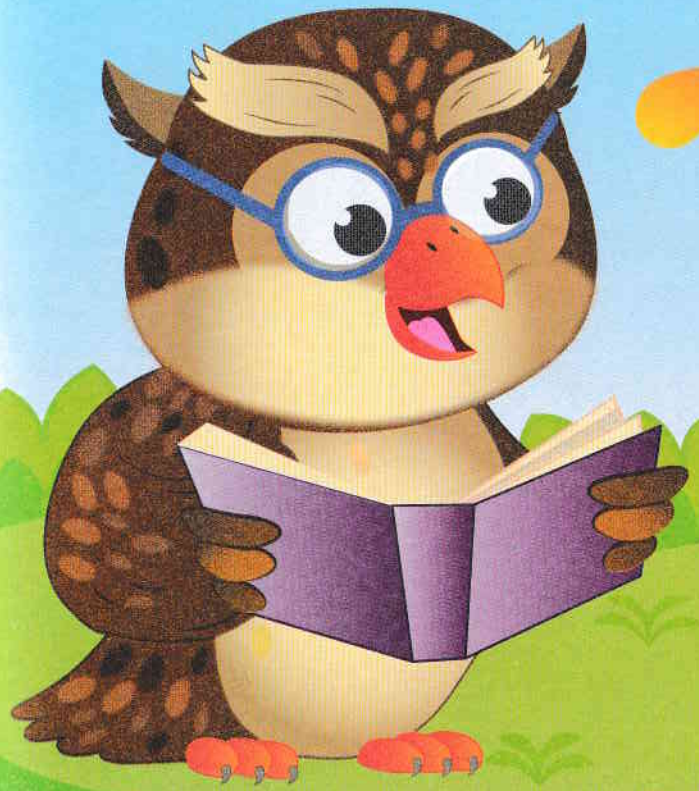

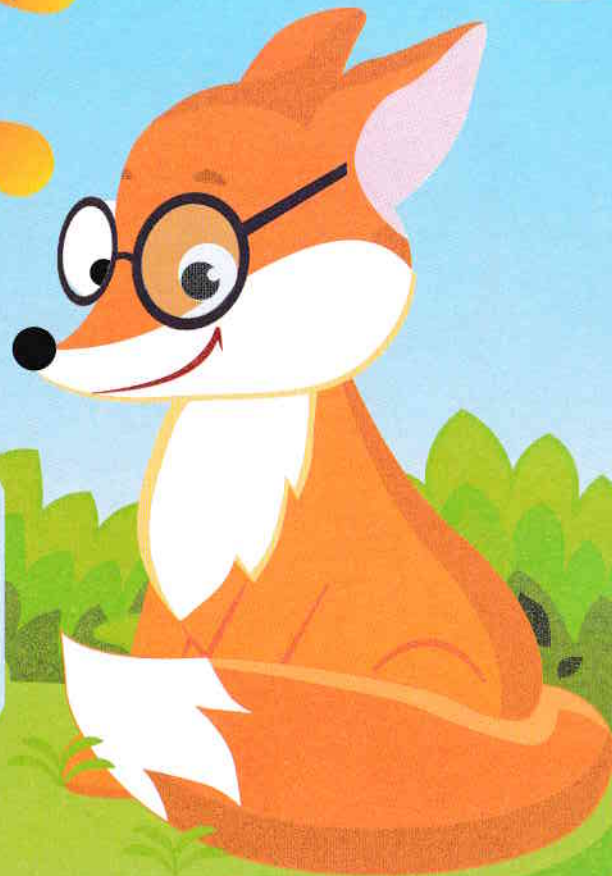

Studiază ceasul. Lipește autocolantul cu cuvântul care imită sunetul ceasului.

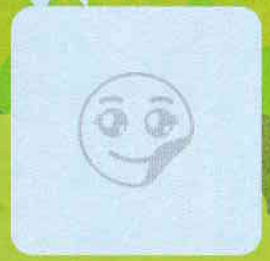

LIBRIS We know books

Scrie numerele după contur.

0 1 2 3 4 5 6 7 8 9 10

11 12 13 14 15 16 17 18 19 20

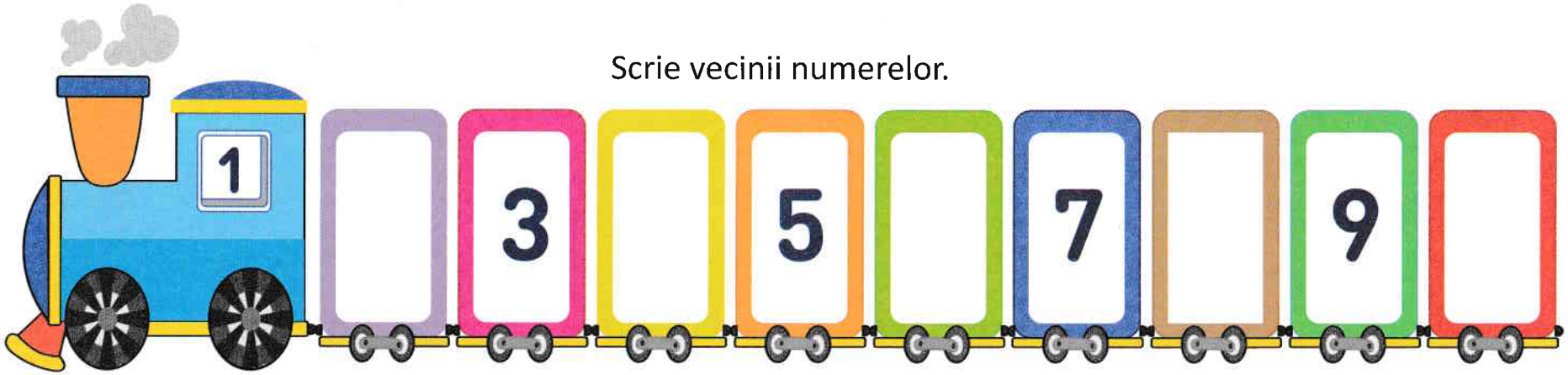

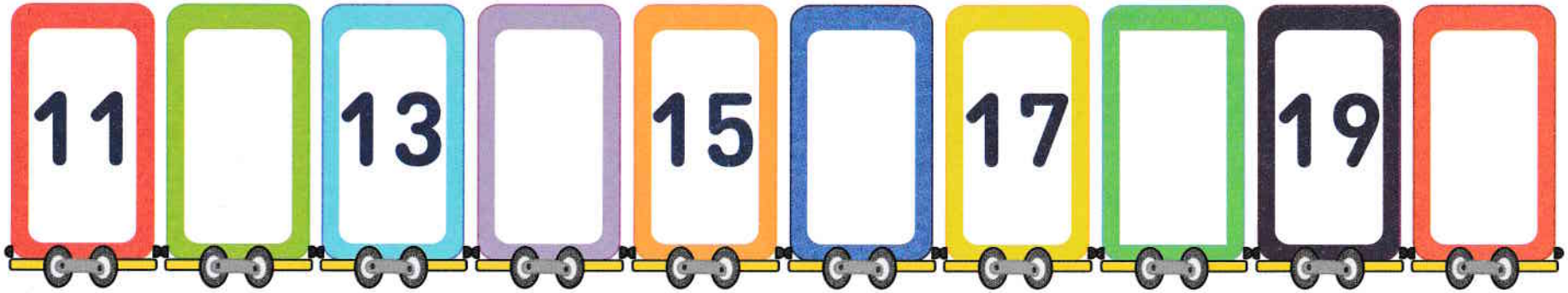

Scrie vecinii numerelor.

LIBRIS We know books

Ce oră indică fiecare ceas? Lipește autocolantul care arată tot atâtea obiecte.
Trasează conturul cifrelor.

1 UNU

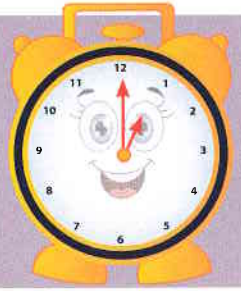

1:00

2 DOI

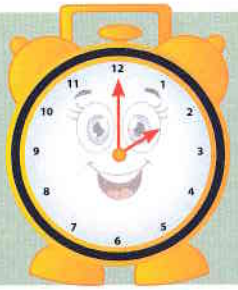

2:00

3 TREI

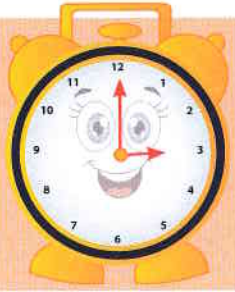

3:00

4 PATRU

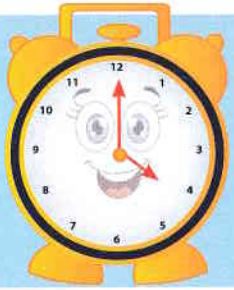

4:00